1.

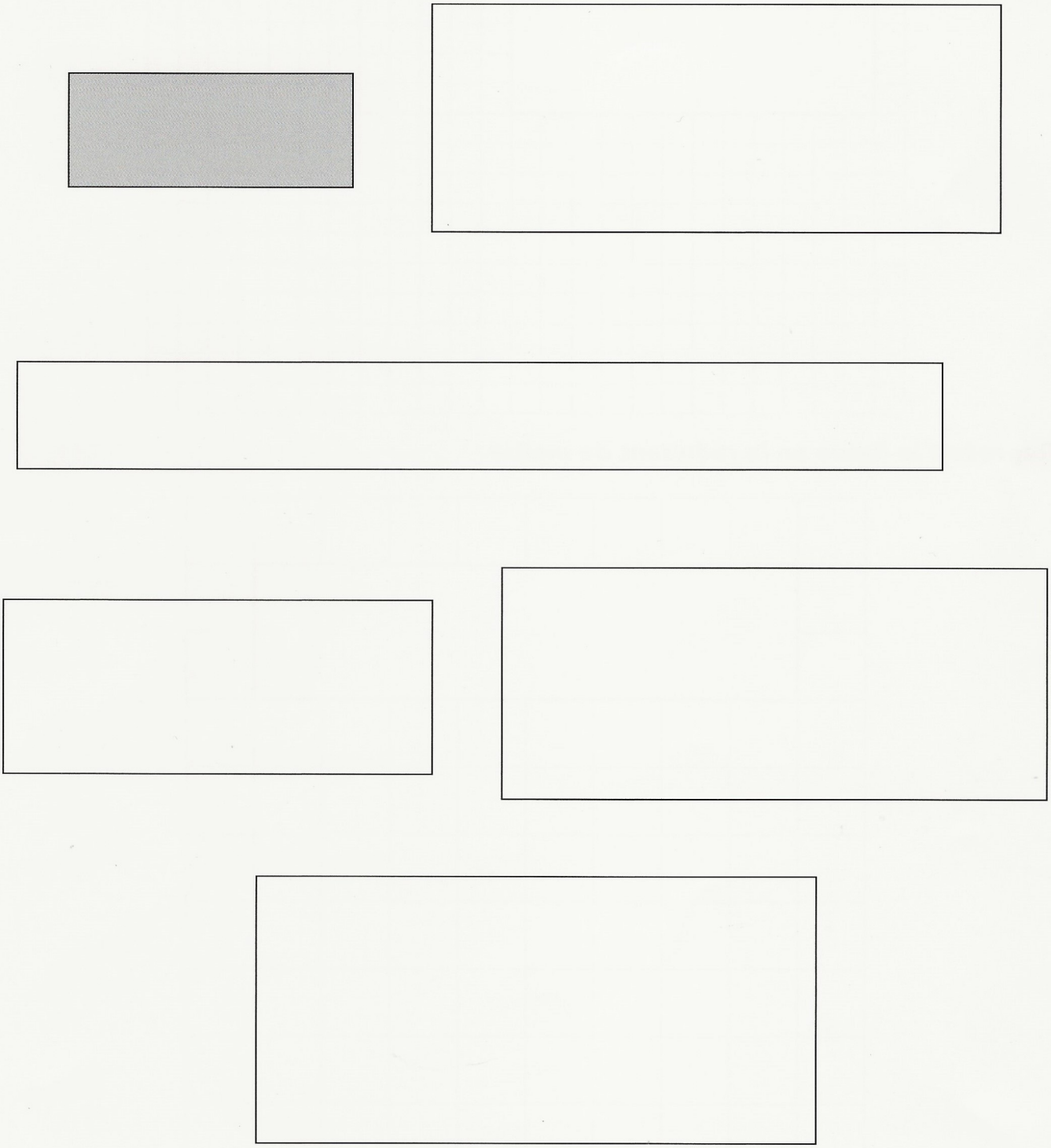

AIDE À LA MESURE

Colorie le rectangle qui est deux fois plus grand que le rectangle gris.

Quelles sont ses dimensions ? .....

2. AIDE AU TRACÉ

Remplis ce quadrillage avec des rectangles identiques aux modèles.

Tu peux les tourner dans l'autre sens.

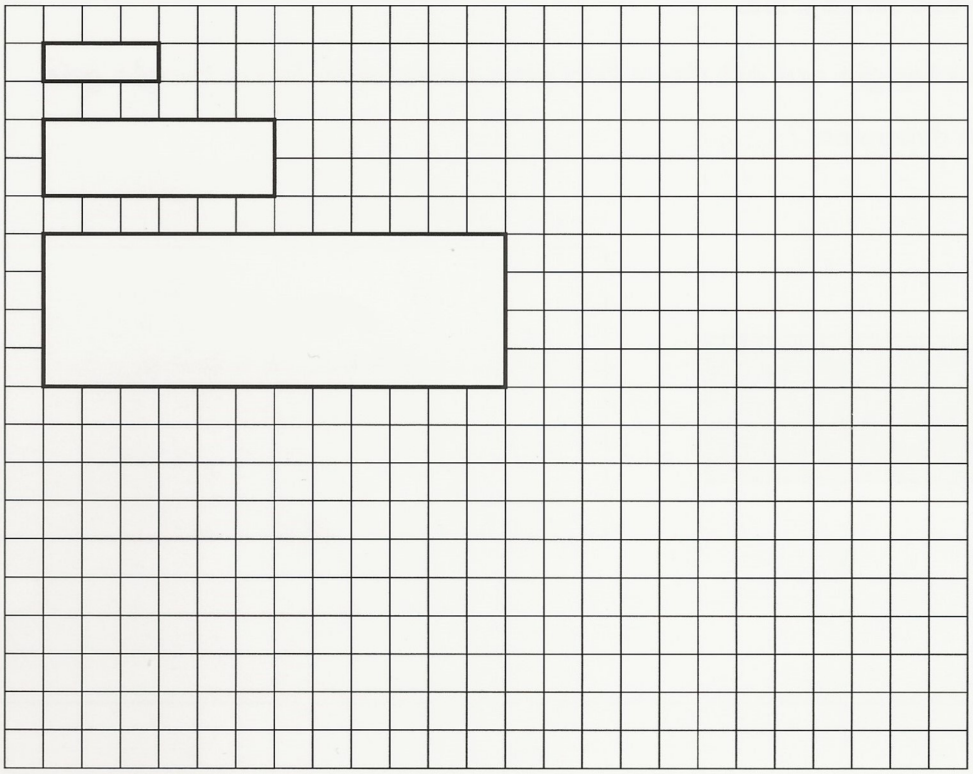

Reproduis la figure en la réduisant de moitié.

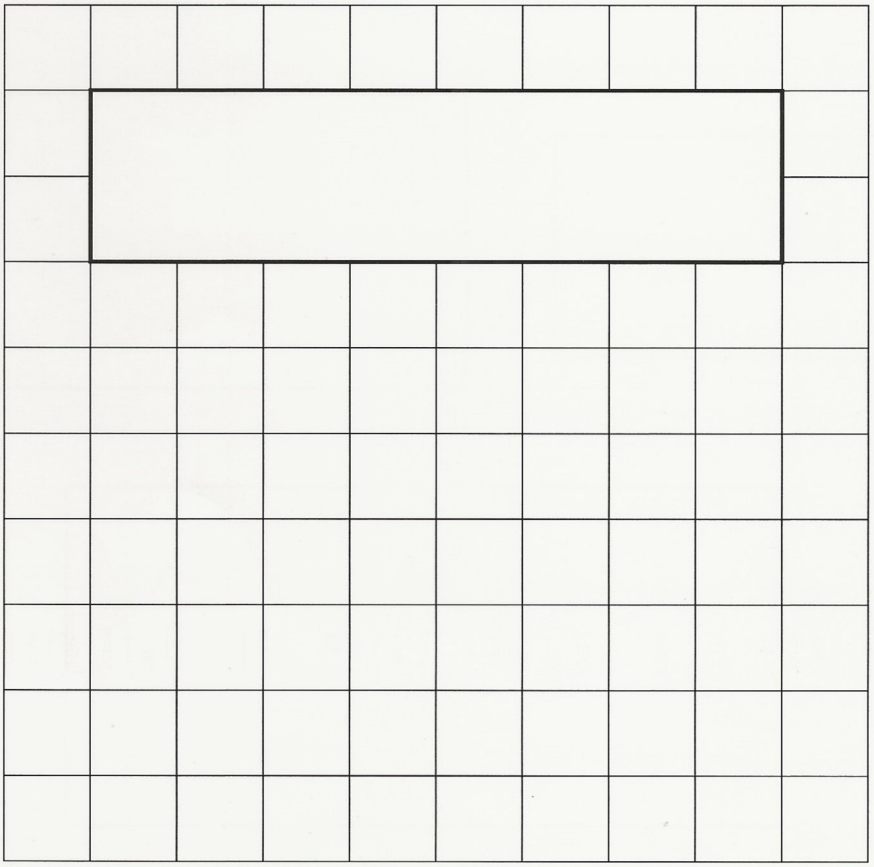

1

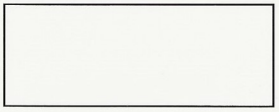

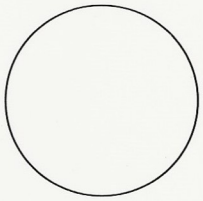

Mesure ces deux figures et dessine-les à côté en doublant leurs dimensions.

Si tu as réussi, tu peux essayer l'exercice 3.
Si tu as fait des erreurs, fais l'exercice 2.

2

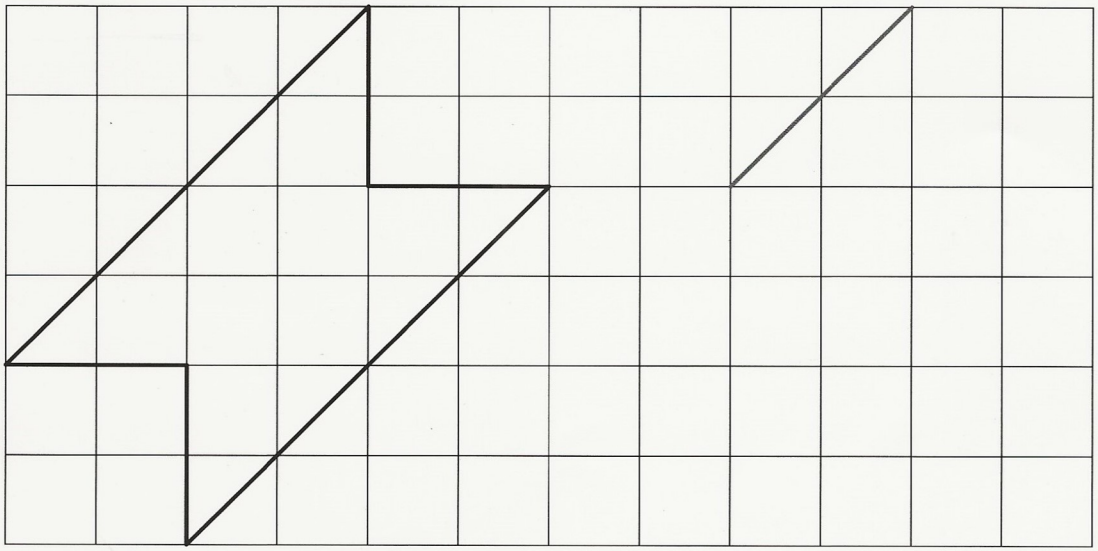

En t'aidant du quadrillage, reproduis le dessin en le réduisant de moitié.

Le début de la solution est tracé.

3

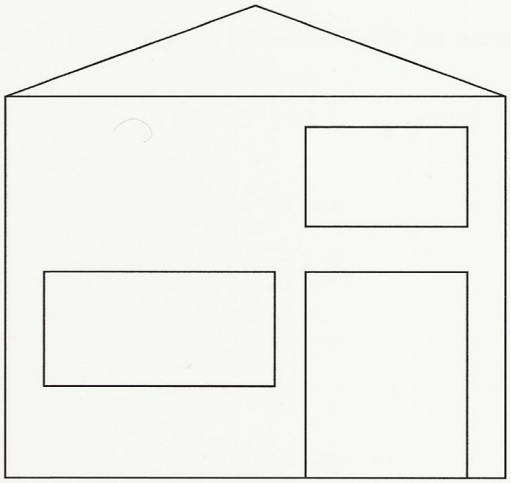

Reproduis ce dessin en multipliant les dimensions par 2.

Repasse en couleur les distances que tu as mesurées.