## 1.

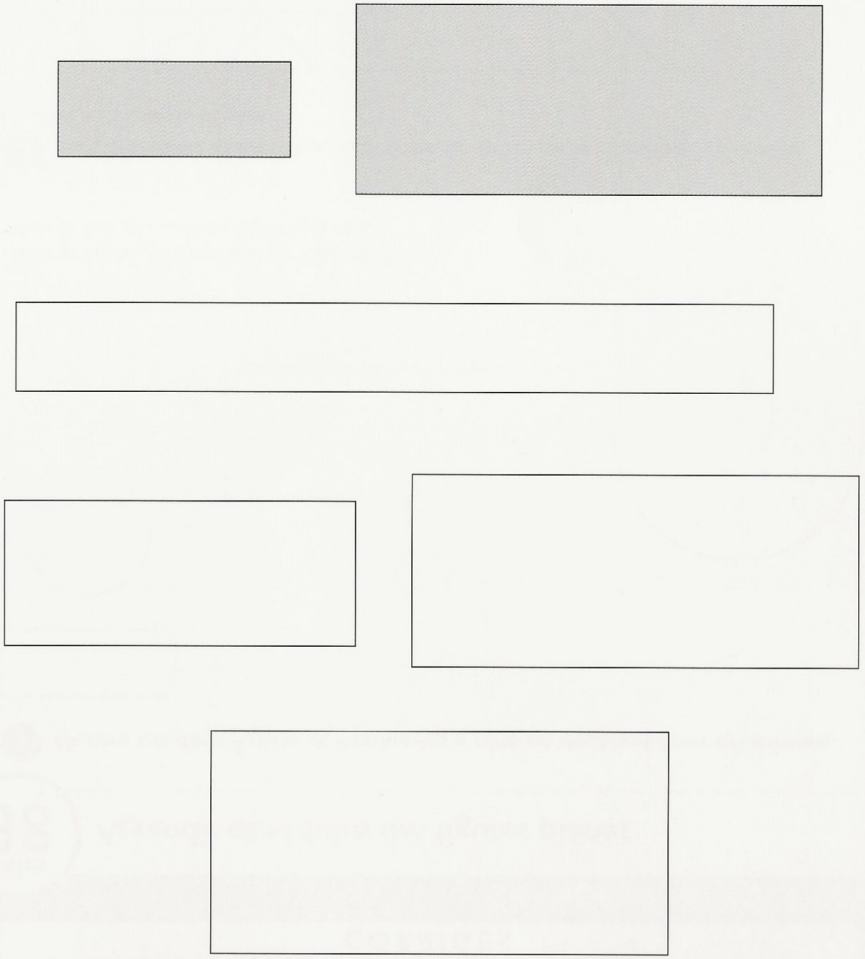

AIDE À LA MESURE

**Colorie le rectangle qui est deux fois plus grand que le rectangle gris.**

Quelles sont ses dimensions ? **9,4 x 3,8 cm.**

**Remplis ce quadrillage avec des rectangles identiques aux modèles.**

Tu peux les tourner dans l'autre sens.

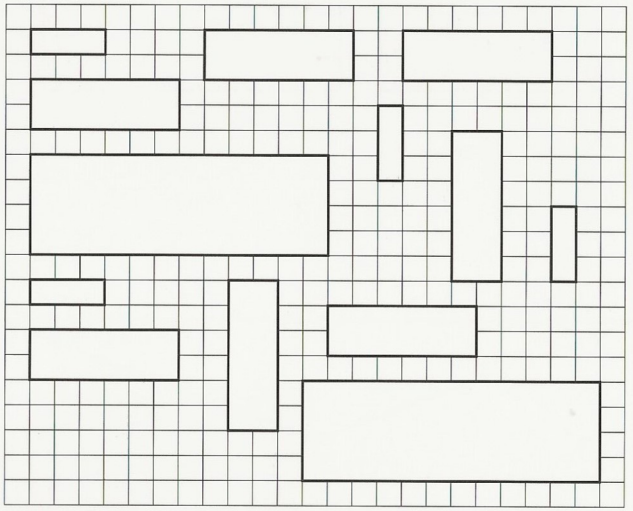

**Reproduis la figure en la réduisant de moitié.**

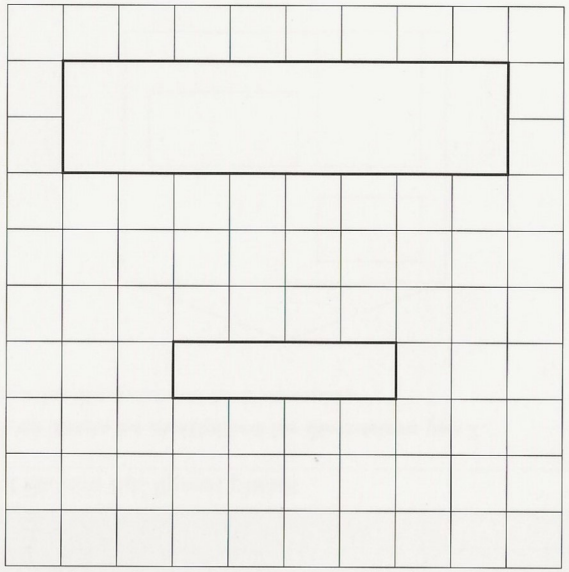